Reto científico CESAR

¿Cuánto es la masa de Júpiter?

Calcula la masa de un planeta a partir del movimiento de sus lunas

Guía de el/la Estudiante

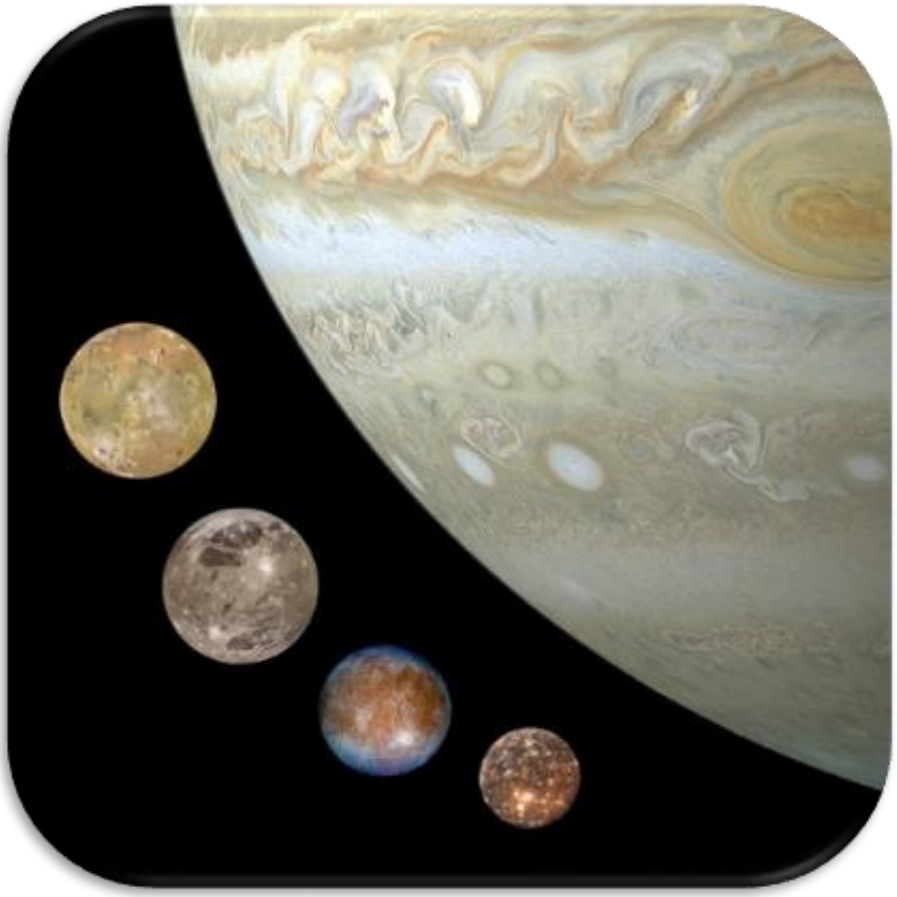

Tabla de contenidos

Tu Reto Científico **3**

Fase 3 ..... **6**

Actividad 7: Las lunas galileanas. Elige tu luna favorita. 7

Actividad 8: Calculad algunos parámetros orbitales de tu luna favorita. 11

Actividad 8.1: Calculad el período de tu luna favorita *11*

Actividad 8.2: Calculad el radio orbital de tu luna favorita *17*

Actividad 8.3: Estimad los errores relativos en tus medidas *21*

Actividad 9: Calculad la masa de Júpiter. 21

Actividad 10: Explorad un tránsito en los datos científicos de los archivos ESA. 22

Actividad 10.1: Familiarizándonos con ESASky. Accediendo a los datos de tu objeto favorito *23*

Actividad 10.2: Identificad un tránsito de Europa en los datos de Júpiter de ESASky *26*

Actividad 10.3: Analizad los datos científicos de un tránsito de Europa como científic@s *27*

¿Qué diferencias y parecidos veis entre las cuatro imágenes de la Figura 30? 28

¿Qué representan los puntos/manchas negras sobre Júpiter? 28

Actividad 11: Predecid un tránsito consecutivo 29

Actividad 11.1: Predecid con Stellarium un tránsito consecutivo. *29*

Actividad 11.2: Otros métodos para predecir un tránsito *30*

Enlaces **31**

Créditos: **33**

Tu Reto Científico

¿Cómo ponerte en contacto con tus vecinos desconocidos?

Júpiter es el planeta más grande de nuestro Sistema Solar y a partir del análisis de sus datos, los científicos consideran que se podría encontrar vida bajo el agua de algunas de sus lunas galileanas. Si la encontramos y cómo será es aún una pregunta abierta.

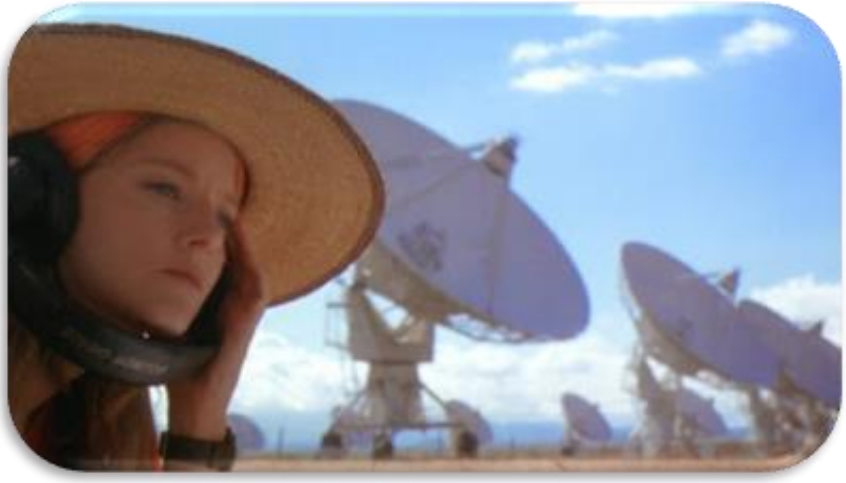

Figura 1: La película "Contact". (Créditos: Warner Bross)

La misión JUICE - JUpiter ICy Moons Explorer - está planificada para ser lanzada en 2022 y llegara Júpiter entorno al 2030. Su objetivo es estar tres años haciendo observaciones detalladas de Júpiter y Ganímedes, Calisto y Europa.

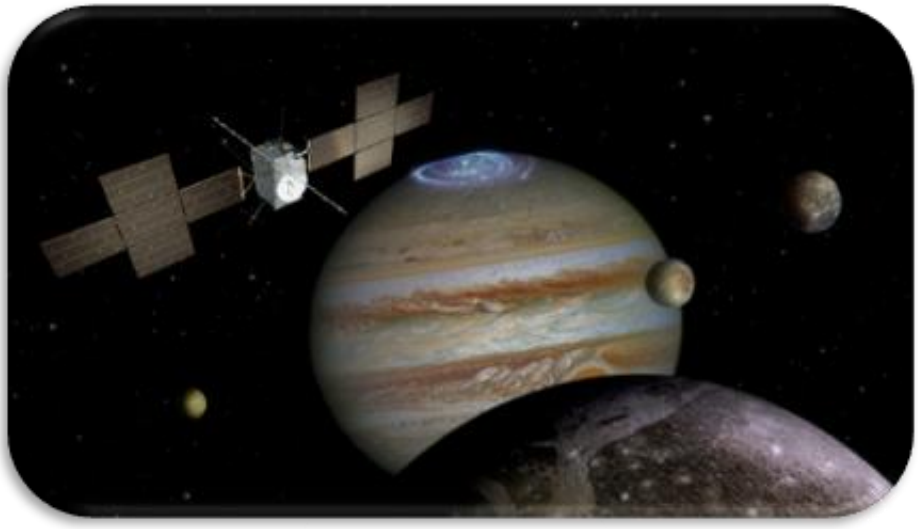

Figura 2: *Tu desafío es saber cuánto es la masa de Júpiter. (Créditos: ESA)*

Para diseñar la órbita de nuestro viaje al sistema joviano, debemos saber cuánto es la masa de Júpiter, **¿nos ayudarás a calcularla?**

Trabajareis en equipos de (4-6) personas, teniendo cada uno un papel específico. Rellena la Tabla 1 con el nombre del equipo y de los miembros del equipo asociados a varias profesiones relacionadas con el Espacio.

Identificador del Reto			**Número del Equipo (1-6):**	
Nombre de Miembros del Equipo				
Profesiones	Matemátic@/ Ingenier@ de software	Astrofísic@	Ingenier@	Químic@/Físic@
Roles	Lidera la correcta ejecución de los cálculos	Lidera el uso del telescopio y el entendimiento de misiones espaciales.	Encargada de encontrar la mejorar estrategia acordada entre los miembros del Equipo y de su correcta ejecución.	Encargada de liderar investigaciones más detalladas sobre los procesos energéticos y composición de los objetos celestes.
Referencia **(femenina)**	Katherine Johnson 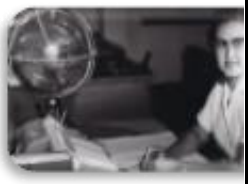	Vera Rubin 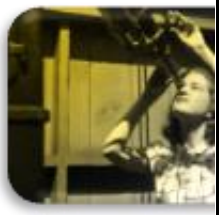	Samantha Cristoforetti 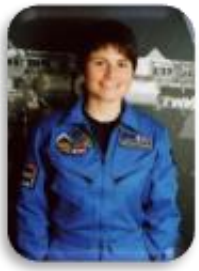	Marie Curie 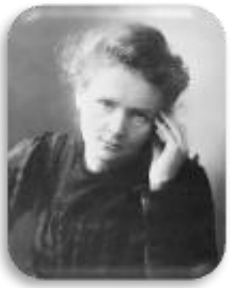
(masculina)	Steve Wozniak 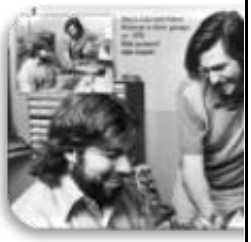	Matt Taylor 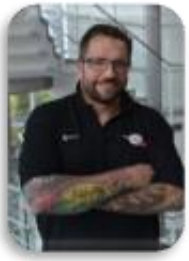	Pedro Duque 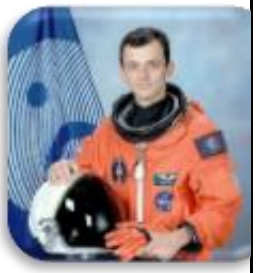	Albert Einstein 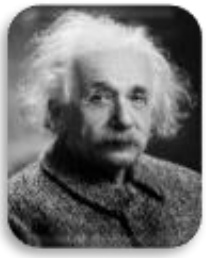

Tabla 0: *Equipo de trabajo para resolver este Reto*

Nota: El documento hace uso **del** **Sistema Internacional**

Fase 3

Actividad 7: Las lunas galileanas. Elige tu luna favorita.

En esta Actividad vais a conocer más sobre las lunas galileanas y así elegir vuestra luna favorita con la que realizaréis los cálculos de la masa de Júpiter. Podéis emplear uno de estos dos modos:

MODO 1: Usando Cosmographia

La instalación de Cosmographia se hace de manera gratuita desde esta web: https://naif.jpl.nasa.gov/naif/cosmographia_components.html.

Si vuestra plataforma es:

- **Mac OSX (64 bit**), este es el link: http://naif.jpl.nasa.gov/pub/naif/cosmographia/packages/cosmo-installer-4.0-osx.dmg
- **Windows (64-bit)**, este es el link:
  - http://naif.jpl.nasa.gov/pub/naif/cosmographia/packages/cosmo-installer-4.0-windows.exe
- **Linux (64-bit),** este es el link:
  - http://naif.jpl.nasa.gov/pub/naif/cosmographia/packages/cosmo-installer-4.0-linux

Seguid este Procedimiento en *Cosmographia:*

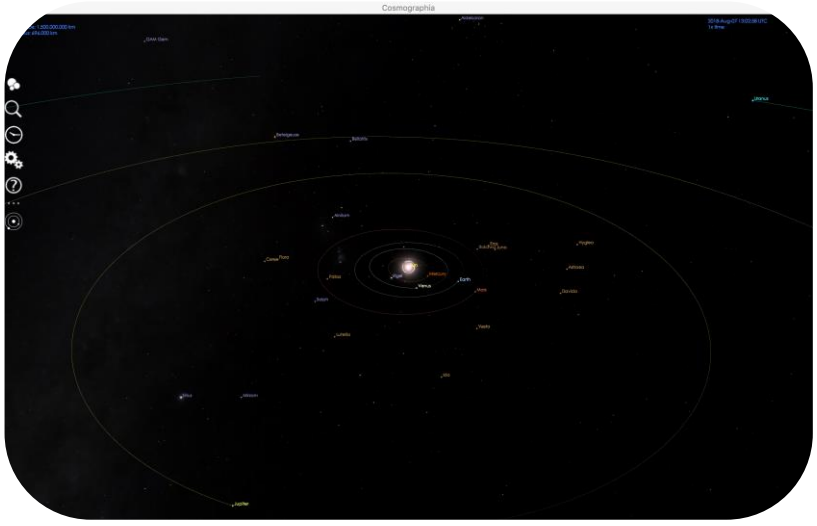

Figura 10: *Vista al iniciar Cosmographia. (Créditos: Cosmographia)*

- **Paso 1:** Lanzad la aplicación de "Cosmographia", pinchando dos veces sobre su icono. Veréis en vuestra pantalla una imagen como la de la de la Figura 10.

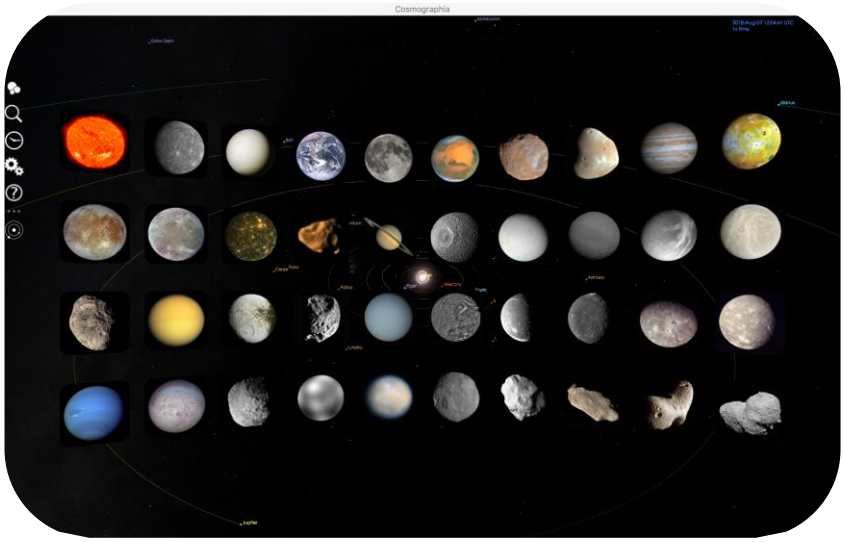

Figura 11: Cuerpos del Sistema Solar vistos con Cosmographia

- **Paso 2:** Seleccionad en el menú superior izquierdo la primera opción (los círculos blancos). Veréis imágenes de varios cuerpos del Sistema Solar, como en la Figura 11.

- **Paso 3:** Buscad la imagen de Júpiter y pinchad sobre ésta. La aplicación os llevará a Júpiter.

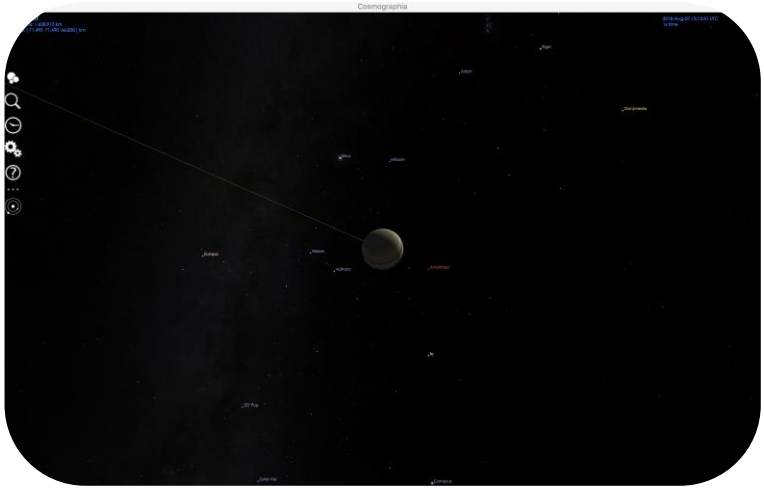

Figura 12: Júpiter y las lunas galileanas vistas en Cosmographia

- **Paso 4:** Ajustad el campo de visión (ampliando o reduciéndolo) hasta que aparezcan en vuestra pantalla las cuatro lunas galileanas, como se muestra en la Figura 12.

Nota: Por defecto Cosmograhia os muestra las posiciones de los objetos del Sistema Solar en vuestro momento presente por lo que podéis tener una vista diferente que la Figura 12.

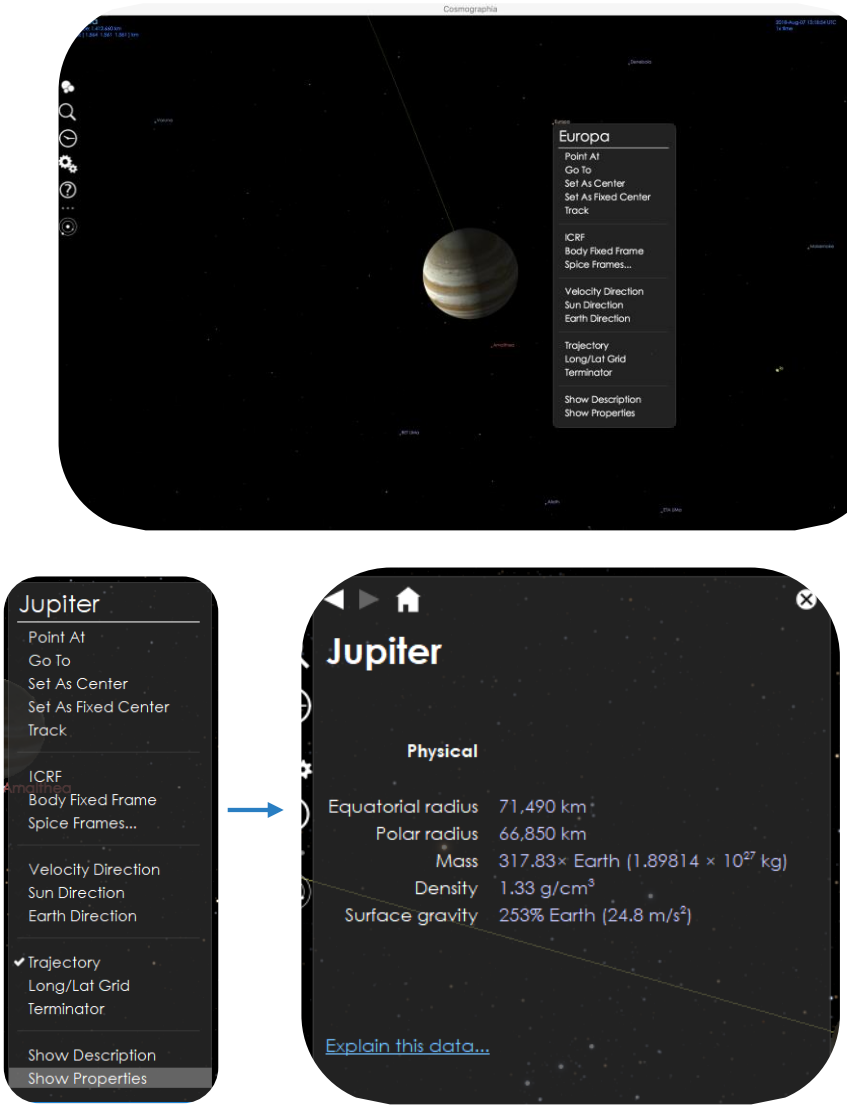

Figura 13: Menú de propiedades al pinchar con el ratón derecho en Júpiter.

- **Paso 5:** Si queréis conocer más información de cada uno de los objetos que veis en vuestro monitor (por ejemplo, Júpiter y/o sus lunas)
    - Pinchad en el botón derecho del ratón sobre cada uno de estos objetos.
    - En el menú desplegable (ver Figura 13) elegid la opción "Mostrar propiedades" (que en inglés es "Show properties").

- **Paso 6:** Si queréis ver la trayectoria del objeto seleccionado, en el mismo menú (ratón derecho) elegid la opción "Trayectoria" (en inglés "Trajectory"), que muestra la Figura 13.

- **Paso 7:** Emplead la información dada por *Cosmographia*, de las propiedades físicas de las cuatro lunas galileanas (Io, Europa, Ganímedes y Calisto), para completar la Tabla 5.

Objecto	Masa (kg)	Radio (km)	Densidad (g/cm^3)
Júpiter			
Io			
Europa			
Ganímedes			
Calisto			

Tabla 5: *Propiedades físicas de Júpiter y sus lunas galileanas*

MODO 2: Repasa la Fase 1

Completa la Tabla 6 con la información que recuerdas de la Fase 1, Actividad 3, para elegir vuestra luna galileana favorita. (Nota: Todas las opciones son válidas).

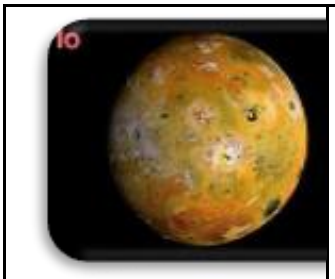	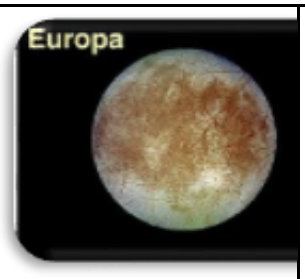	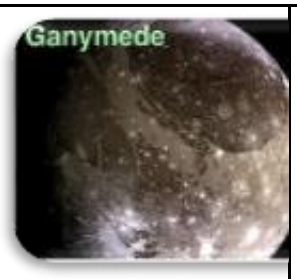	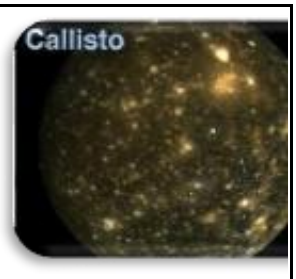

Tabla 6: *Escribe lo que recuerdas de las lunas galileanas, visto en la Actividad 3.*

Con todo lo que ahora sabemos de las lunas galileanas, nuestra luna favorita es ….

IMPORTANTE:

- Si no queréis hacer cálculos para obtener el periodo orbital, introducid los valores de *Stellarium* en la siguiente tabla Excel (con fórmulas). Por favor, haced una copia de esta tabla y usadla si lo deseáis.
- Esta hoja Excel os servirá para realizar todos los cálculos de la Actividad 8 y 9.

Actividad 8:

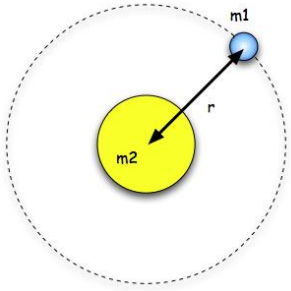

Figura 14: *Representación del radio orbital, r. (Créditos: Wikipedia)*

Calculad algunos parámetros orbitales de tu luna favorita.

Necesitarás *Stellarium* para calcular el período orbital y el radio orbital de tu luna galileana. (Guía básica de Stellarium).

Actividad 8.1: Calculad el período de tu luna favorita

De Wikipedia:

"El período orbital es el tiempo que un objeto astronómico tarda en completar una órbita alrededor de otro objeto, y se aplica en la astronomía generalmente a los planetas o asteroides que orbitan el Sol o las lunas que orbitan los planetas".

Con *Stellarium* podréis calcular el período de tu luna, para ello seguid este Procedimiento:

Procedimiento:

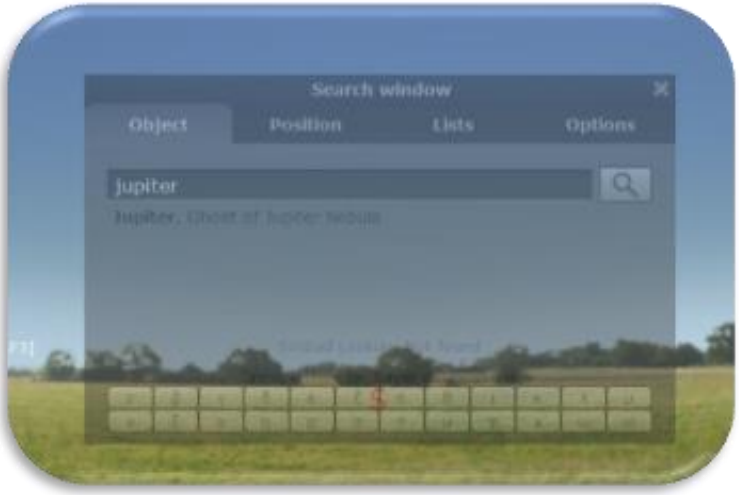

Figura 15: Pantalla de inicio de Stellarium (Créditos: Stellarium)

- **Paso 1: Abrid *Stellarium*.** Verás un campo verde. En función de la ubicación que identifique tu ordenador, el programa entenderá si es de día o de noche y así mostrará la pantalla de inicio.

- **Paso 2: Id a Júpiter.** Para ello podemos emplear dos modos:

<u>MODO 1:</u> Usando un conjunto de instrucciones de programación (script)

1. **Abrid la consola de Stellarium pulsando F12** (en tu teclado)
2. **Copiad y pegad el guion de la Figura 12 en la consola** (comandos CTRL-C & CTRL-V).
3. **Pulsad en el botón de reproducción** ( ).
4. Comprobad que obtenéis una imagen como la Figura 16, en la que se ve Júpiter y sus lunas galineanas.

```
core.setObserverLocation("Madrid, Spain");

LandscapeMgr.setFlagLandscape(false);
LandscapeMgr.setFlagAtmosphere(false);
LandscapeMgr.setFlagFog(false);

core.selectObjectByName("Jupiter", true);
core.setMountMode("equatorial");
core.setTimeRate(3000);
StelMovementMgr.setFlagTracking(true);
StelMovementMgr.zoomTo(0.167, 5);
```

Figura 16: Guion para copiar en la consola de Stellarium e ir a Júpiter. (Créditos: Stellarium)

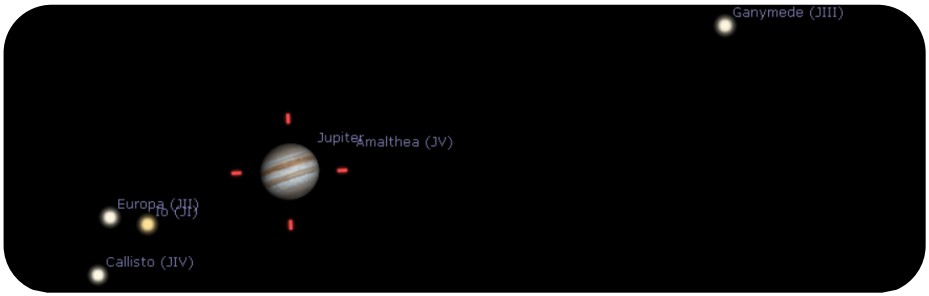

Figura 17: Vista de Stellarium, después de ejecutar el guion. (Créditos: Stellarium)

5. **Encontrad la luna elegida en la Actividad 7 y observad cómo orbita alrededor de Júpiter.** Especialmente, nos interesa estudiar y asegurarnos que está siguiendo un movimiento periódico. (Nota: Al usar el script, el movimiento aplicado a la luna es 3000 veces más rápido que su movimiento real, pues así lo hemos configurado las instrucciones o script).

MODO 2: Mediante los botones de comando de Stellarium.

1.

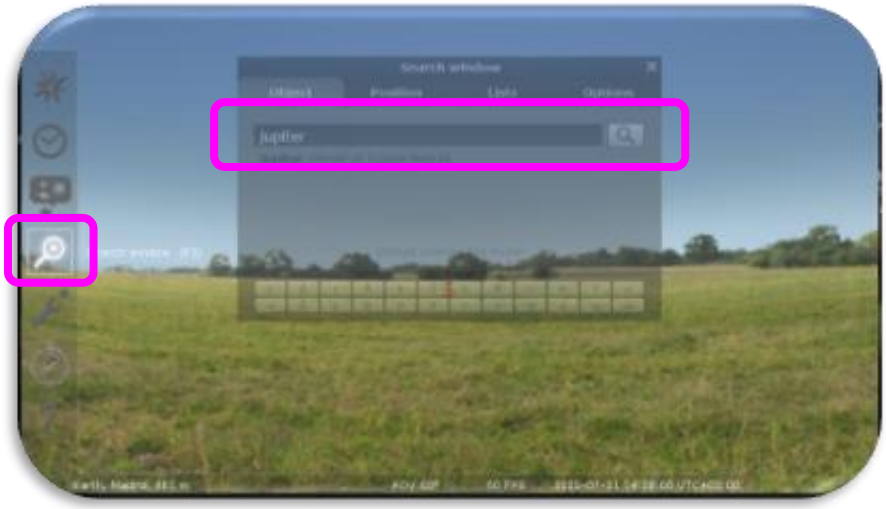

Figura 18: Icono de búsqueda en Stellarium (Créditos: Stellarium)

Pinchad en el icono de búsqueda escribe Júpiter, como muestra la Figura 18.

2.

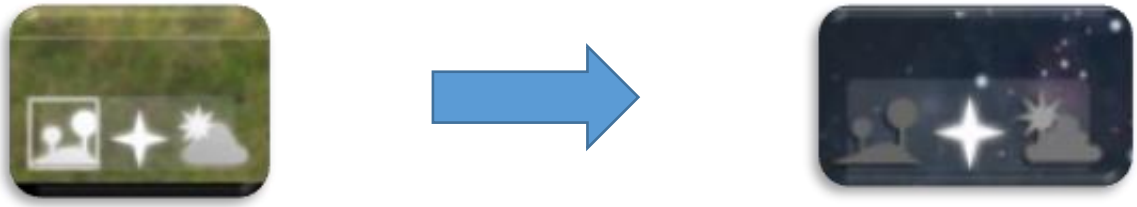

En los casos en que Júpiter no se encuentre por encima del horizonte en ese momento y/o sea de día, para poder observarlo mejor en Stellarium, deshabilitad el suelo (icono de los arbolitos) y el efecto de la atmósfera (icono de la nube), como indica la Figura 19a .

Figura 19a: *Botones en Stellarium para habilitar (imagen izquierda) y deshabilitar (imagen derecha) el suelo y el efecto de la atmósfera (Créditos: Stellarium)*

3. Con la rueda del ratón, acercaos a Júpiter y sus lunas galileanas hasta que se encuentren en tu centro de visión, como se ve en la Figura 17.

4.

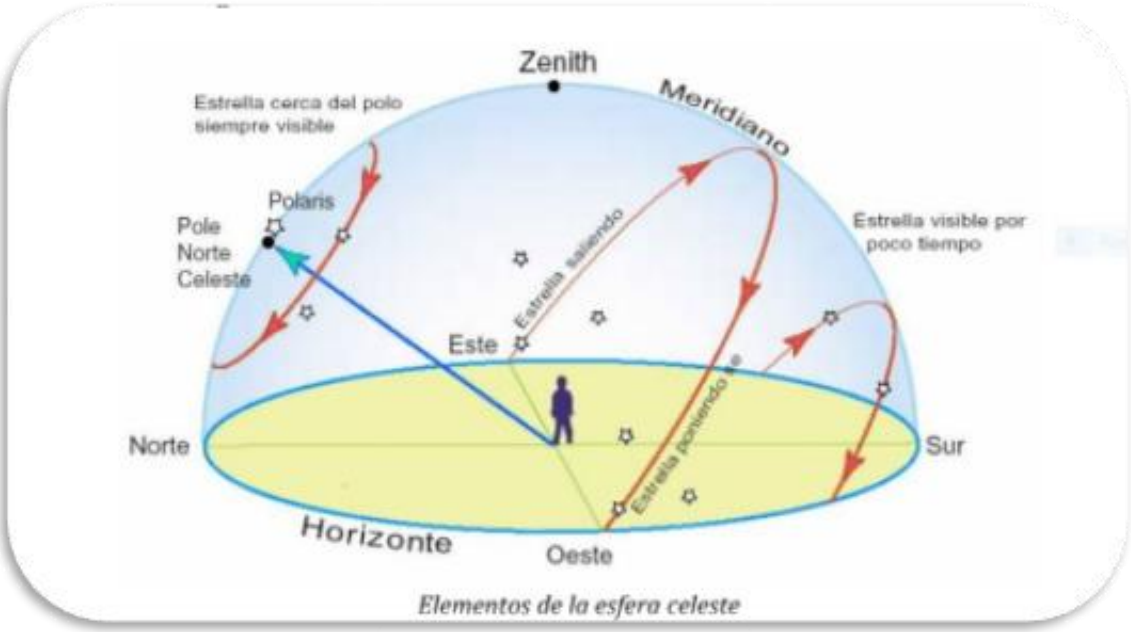

Para poder seguir el movimiento de las lunas galileanas más fácilmente, conviene que **cambiemos nuestro modo de observar Júpiter simulando que lo hacemos con un telescopio ecuatorial,** en la que uno de sus ejes está alineado con la estrella polar**.** Para ello habilita esta opción ( ).

Figura 19 b.: *Movimiento aparente de una estrella como la vería un observador que se encuentra en una posición determinada de la Tierra (Créditos: https://www.uv.es/fabregaj/apuntes/AstronPos.pdf)*

- **Paso 3: Calculad el periodo orbital de tu luna galileana**

Para estudiar el movimiento orbital de tu luna tienes que ver cuánto tarda en completar una órbita. Necesitaréis saber cómo utilizar la configuración básica del tiempo, que se encuentra en el cursor inferior de la pantalla:

Button	*Shortcut key*	*Description*
	J	Decrease the rate at which time passes
	K	Make time pass as normal
	L	Increase the rate at which time passes
	8	Return to the current time & date

Figura 20: *Funcionalidades dedicadas para el tiempo en Stellarium. (Créditos: Stellarium)*

Si el Paso 2 se ha ejecutado con el script (MODO 1) , pinchad en este icono dos veces para disminuir la velocidad del movimiento de las lunas.	
Si el Paso 2 se ha ejecutado con los botones (MODO 2), pinchad en este icono dos veces para iniciar y/o aumentar la velocidad del movimiento de las lunas.	

1.

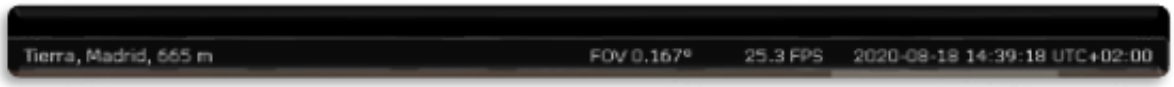

Figura 21: *Parámetros fecha y hora en Stellarium. (Créditos: Stellarium)*

Prestad atención a los parámetros de **"fecha" y "hora"** en la parte inferior de la pantalla, como muestra la Figura 21.

2. **Seleccionad un momento inicial** (cuando la luna está más alejada del planeta) **y anota la fecha y la hora en la Tabla 6**. La fecha viene dada siguiendo el formato *YYYY-MM-DD hh:mm:ss*, donde *YYYY* representa el año, *MM* el mes, *DD* el día del mes, *hh* las horas, *mm* los minutos y *ss* los segundos.

3. **Observad a vuestra luna hacer una órbita completa** (es decir, llegar al mismo punto que elegiste de inicio) **y anotad la fecha y la hora** en que la luna vuelve a la misma posición. (Nota: Emplea el mismo formato de *YYYY-MM-DD hh:mm:ss)*

4. **Escribe en la Tabla 6 el periodo orbital de tu luna (en días y horas) que será la diferencia entre estas dos fechas. ¿Qué valor te sale?**

Fecha inicial (YYYY-MM-DD hh:mm:ss)	Fecha final (YYYY-MM-DD hh:mm:ss)
Calcula la diferencia de tiempo aquí.	

Tabla 6: *Fecha inicial y final de tu luna*

Periodo	días	horas

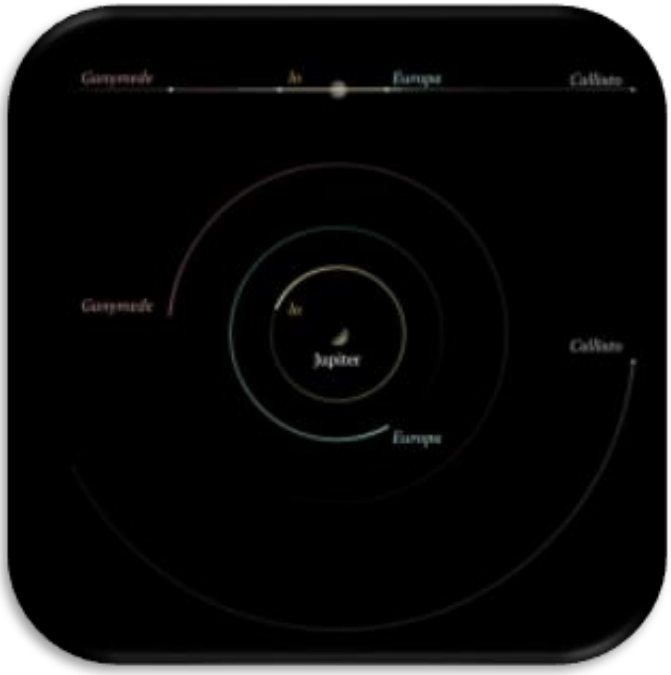

Figura 22: *Visualización de las lunas de Júpiter (Créditos: CESAR)*

Nota: En *Stellarium* vemos el sistema joviano tal y como se ve desde la Tierra. Sus lunas se mueven entorno a Júpiter en un movimiento circular, pero vemos su proyección 2D, como en la Figura 22.

Actividad 8.2: Calculad el radio orbital de tu luna favorita

Podemos considerar que el **radio orbital** para tu luna galileana **es la distancia máxima entre Júpiter y la luna**, asumiendo que la órbita de su luna alrededor de Júpiter es circular.

Seguid los pasos indicados a continuación en el procedimiento.

Procedimiento:

- **Paso 1: Configurad la funcionalidad "Medida de Ángulos".**

    1. **Abrid el menú de configuración (** 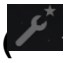 **en el menú lateral o con F2 en tu teclado).**

    2. **Comprobad que habéis seleccionado la funcionalidad de *¨Medida de Ángulos¨*,** en el apartado de Plug-ins
        - Si no es así,
            - Pincha en la casilla junto a "Cargar al inicio"
            - Reinicia *Stellarium*.

- **Paso 2: Identifica el radio orbital**

    1. **Parad el movimiento de las lunas alrededor de Júpiter** pinchando en 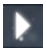 en el menú de la parte inferior de la pantalla (o K en tu teclado)

    2. En el mismo menú, pinchad en 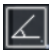 (o presionar en Ctrl + A) para activar el plugin de *¨Medida de Ángulos¨*.

    3.

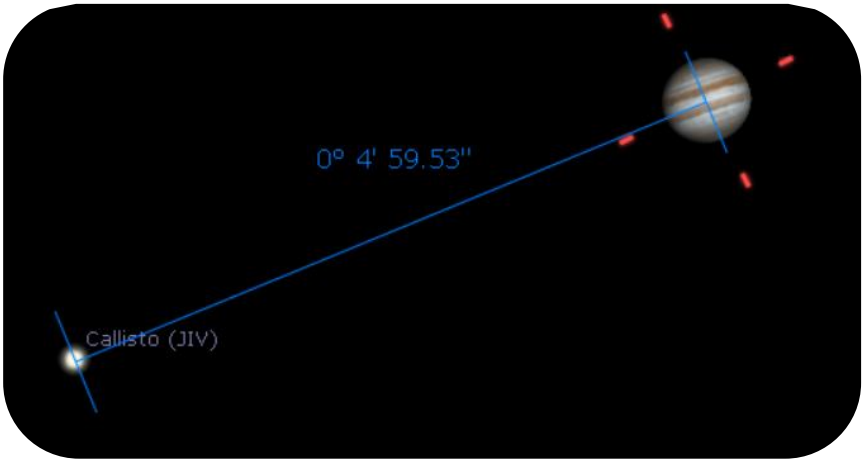

Figura 23: *Usando el plugin de Medición de Ángulos. (Créditos: Stellarium)*

Medid la distancia entre Júpiter y tu luna:
        - Pincha en el centro de Júpiter y luego, sin soltarlo, arrastra el cursor al centro de la luna elegida (como se muestra en la Figura 23).
        - Repite la medición tantas veces como necesites hasta que estés cómod@ con la medida.

    Nota : Las medidas son sólo validas si la medición se hace de centro a centro, en ambos objetos.

4. **Registrad en la Tabla 7 tu medida de la distancia angular luna-Júpiter**, usando las unidades de grados, minutos y segundos de arco, dadas por *Stellarium,*

Distancia máxima de su luna a Júpiter	° ‘ “	°

Escriba sus cálculos aquí *Recuerda: 1° = 60’ y 1’= 60”* → *1°= 3600 ”*

Tabla 7: *Calcula la distancia entre Júpiter y tu luna*

5. **Registrad en la Tabla 8, la distancia de la Tierra a Júpiter, d_{JE},** en Unidades Astronómicas y en kilómetros.

Convierte la distancia entre la Tierra y Júpiter de unidades astronómicas a kilómetros . Escriba sus cálculos aquí

$d_{JE} =$	AU	km

Tabla 8: *Calcula la distancia entre Júpiter y la Tierra (el resultado depende de la fecha)*

Nota 1: La distancia Tierra-Júpiter viene dada en *Stellarium* al pinchar sobre Júpiter. Esta información viene dada en unidades astronómicas (UA o AU, en inglés), como se solicita en este paso.

Nota 2: No confundir la distancia d_{JE}, con *d*, que representa la distancia Júpiter- Sol.

Nota 3: Como en la Tabla 8 también se nos pide dar la distancia en kilómetros, aplicaremos la conversión de unidades de UA a km. **Una unidad astronómica es la distancia media entre la Tierra y el Sol (~150 000 000 km $149\ 584\ 372\ \mathrm{km}$)**

Nota 4: Como imaginarás, la distancia Tierra-Júpiter no es constante durante todo el año.

- **Paso 3: Aplicad los conocimientos en trigonometría para calcular el radio orbital (en km)**

1.

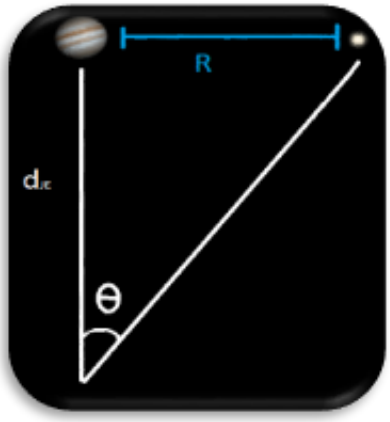

Utilizad el diagrama que se muestra en la Figura 20 como ayuda para tus cálculos, donde **θ, es la distancia angular entre Júpiter y la Luna**, d_{JE} , es la distancia entre Júpiter y la Tierra es y R es el radio orbital de la luna alrededor de Júpiter.

2. Vamos a calcular la tangente del ángulo θ.

   - Recuerda la definición trigonométrica de la **tangente de un ángulo** (Ecuación 2)
   - Para ángulo pequeños, θ ~0, como es el caso de la distancia angular Júpiter-luna, podemos usar las aproximaciones de que el valor de la *tangente de un ángulo* es comparable al valor del *seno del ángulo* y al *propio ángulo*.

$$(\text{Ecuación 2})\ \tan\theta = \frac{R}{d_{JE}}$$

$$R = d_{JE} \cdot \tan\theta$$

$$tan\,\theta \approx sin\,\theta \approx \theta$$

$$R = d_{JE} \cdot \theta$$

Figura 24: *Boceto para calcular la distancia entre la luna y Júpiter*

3. **Utilizad la Ecuación 2 para calcular el radio orbital, R (en kilómetros) y completad la Tabla 9 (con su valor en metros).**
   - Emplead los valores de Stellarium de:
     - θ : radio angular entre Júpiter y la luna (que lo pasamos de grados a radianes)
     - d_{JE}: distancia Tierra- Júpiter

$R = d_{JE}\ \theta$

$R =$	km	m

Tabla 9: *Calcula el radio orbital de tu luna*

- **Paso 4: Calculad la velocidad lineal de tu luna**

1. A partir d**el radio orbital**, calculad la velocidad lineal de la luna, con la Ecuación 3

$$v = \omega \cdot R = \frac{2\pi}{T} R \quad \text{(Ecuación 3)}$$

donde, v, es la velocidad lineal, ω es la velocidad angular, T, es el período de la luna (en segundos) y, R, es el radio orbital de su luna (en metros).

2. Completad la Tabla 10 con el valor de la velocidad lineal

$v =$	ms^{-1}

Tabla 10: *Calcula la velocidad orbital de tu luna*

Actividad 8.3: Estimad los errores relativos en tus medidas

1. Para estimar errores relativos en vuestras medidas (para el periodo y radio orbital), comparad los valores obtenidos en este Reto con los valores encontrados por internet o dados por el/la profesor/a.

2. Para calcular el error relativo de cualquier medición, emplead la Ecuación 4 y completa la Tabla 11

$E_R = \frac{\lvert Measured\ Value - Real\ Value \rvert}{Real\ \ Value} x\ 100 \qquad (Ecuación\ 4)$

Tabla 11: *Definición de la estimación del error*

Nota: Un valor negativo del error relativo significará probablemente que no se ha aplicado el valor absoluto de la ecuación.

Actividad 9: Calculad la masa de Júpiter

Como se explicó en la Fase 1, la masa de Júpiter la podemos derivar a partir de la Ecuación 1

$$M_J = \frac{4\pi^2}{G}\frac{R^3}{T^2} \qquad \text{(Ecuación 1)}$$

Haced uso del siguiente recuadro para calcular la masa de Júpiter y completa la Tabla 12.

Tabla 12: *Calculad la masa de Júpiter derivada del movimiento de la luna alrededor de Júpiter*

$M_J =$	kg

Actividad 10: Explorad un tránsito en los datos científicos de los archivos ESA.

Hipótesis

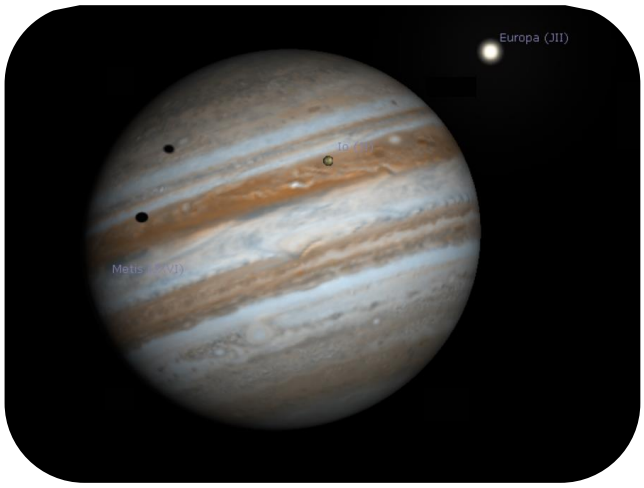

Figura 25: (duplicado de la Figura 7). *Ío y Europa transitando Júpiter (Créditos: Stellarium & CESAR)*

1. ¿Qué veis en la Figura 25?

2. ¿Creéis que se puede decir que vemos tránsitos de las lunas galileanas frente a Júpiter?

3. ¿Podemos predecir cuándo ocurrirán?¿Cómo?

Experimento

- Video tutorial: https://youtu.be/MSM_vU3sFpw

Actividad 10.1: Familiarizándonos con ESASky. Accediendo a los datos de tu objeto favorito

1.

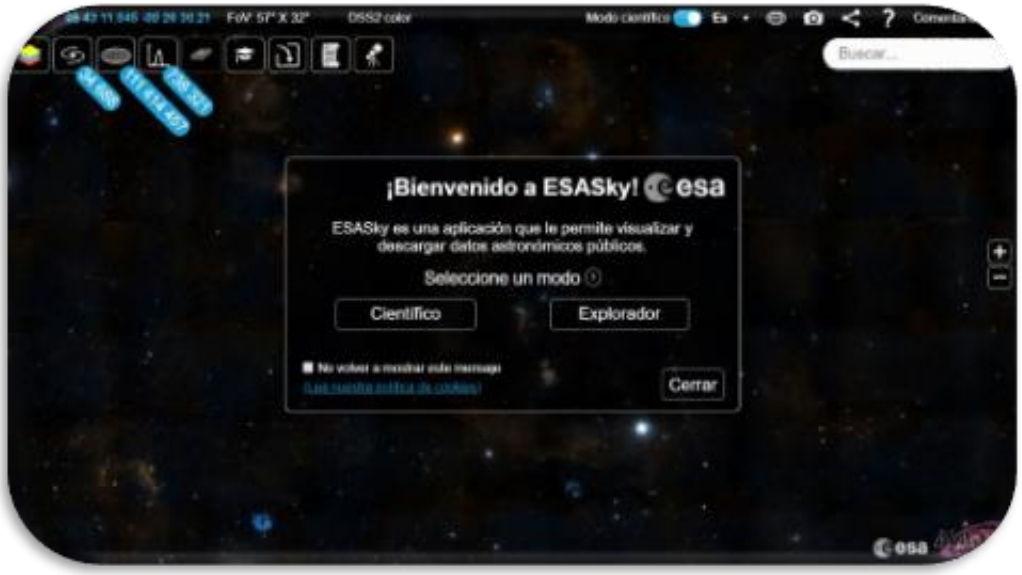

Figura 26: Página de bienvenida a ESASky (Créditos: ESA)

Haced clic en ESASky (https://sky.esa.int) y seleccionad el modo *"Científico"*

2. **Buscad *"Júpiter"* en ESASky.**
   - Escribid "*Jupiter*" en la ventana de búsqueda de ESASky (arriba a la derecha)
   - Dadle al "Intro".

   Nota: Para que ESASky encuentre los objetos, estos deben ser escritos en inglés, siguiendo las nomenclatura de los catálogos. (ESASky proporciona posibles opciones a tu búsqueda)

3.

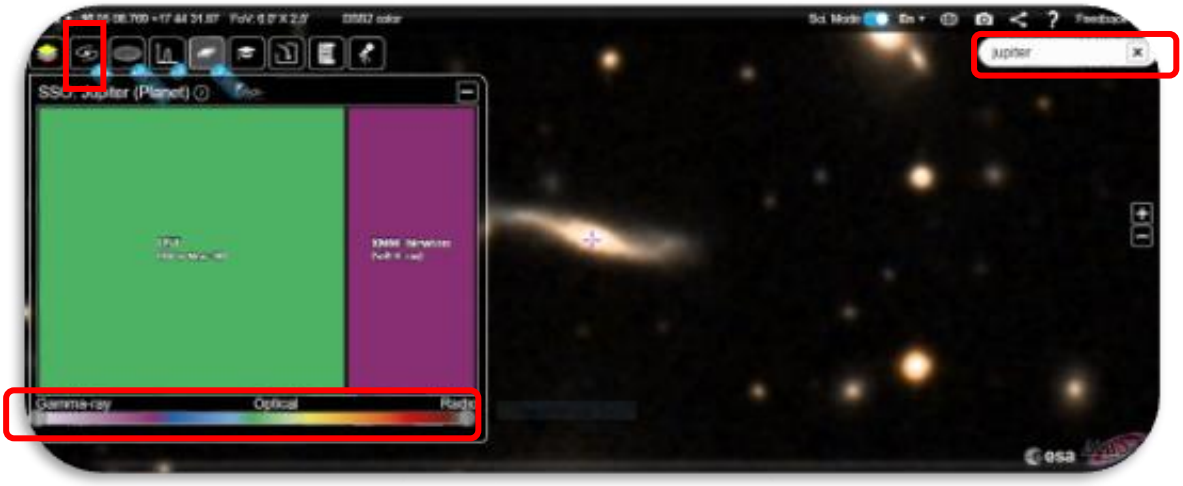

Figura 27: Cantidad de observaciones en modo imagen para Júpiter (Créditos: ESA)

Acceded a las observaciones de "Júpiter" en los archivos de imágenes científicas de la Agencia Espacial Europea.
   - Pinchad en el segundo botón de arriba a la izquierda en ESASky (icono de una galaxia). Esto desplegará un menú como el de la Figura 23, con cuadrados de varios colores (verde, violeta, ..) que representan:

- **El tamaño de estos cuadrados:** la cantidad de observaciones de imágenes de Júpiter dentro de los catálogos de Objetos del Sistema Solar (SSO), guardados en los archivos de ESASky (archivos de telescopios ESA, NASA y de segmento de tierra).
- **El color de estos cuadrados**: El rango de longitudes de onda a la que esas observaciones fueron realizadas. En este caso, se ha asignado el verde el rango que abarca del ultravioleta al infrarrojo cercano (datos tomados por el Observatorio Hubble) y el violeta a los rayos X bandos (datos tomados por el Observatorio XMM-Newton).

4.

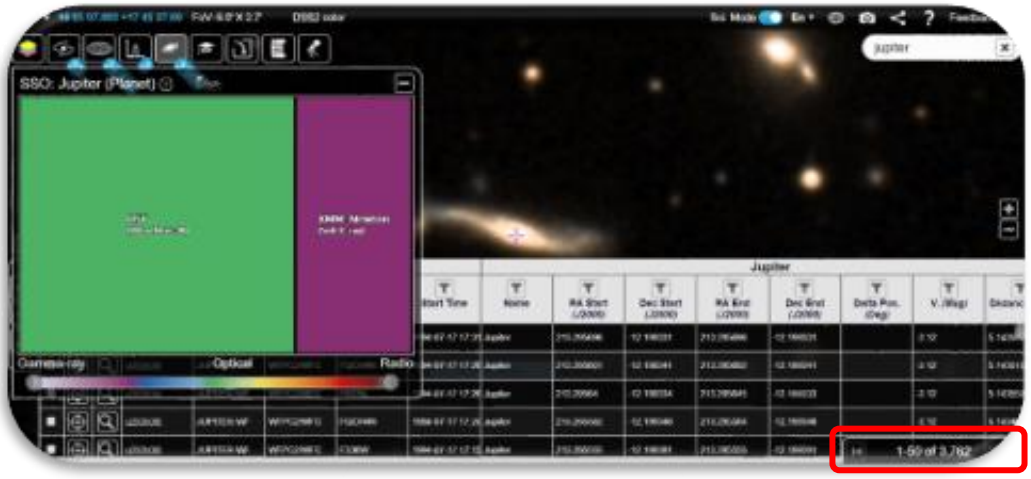

Figura 28: Listado de observaciones en modo imagen de Júpiter observadas por HST (Créditos: ESA)

Explorad los datos tomadas por el *Telescopio Espacial Hubble (HST)* de Júpiter:

- Pinchad en el cuadrado verde para ver las observaciones de Júpiter disponibles (Fig.28)

5.

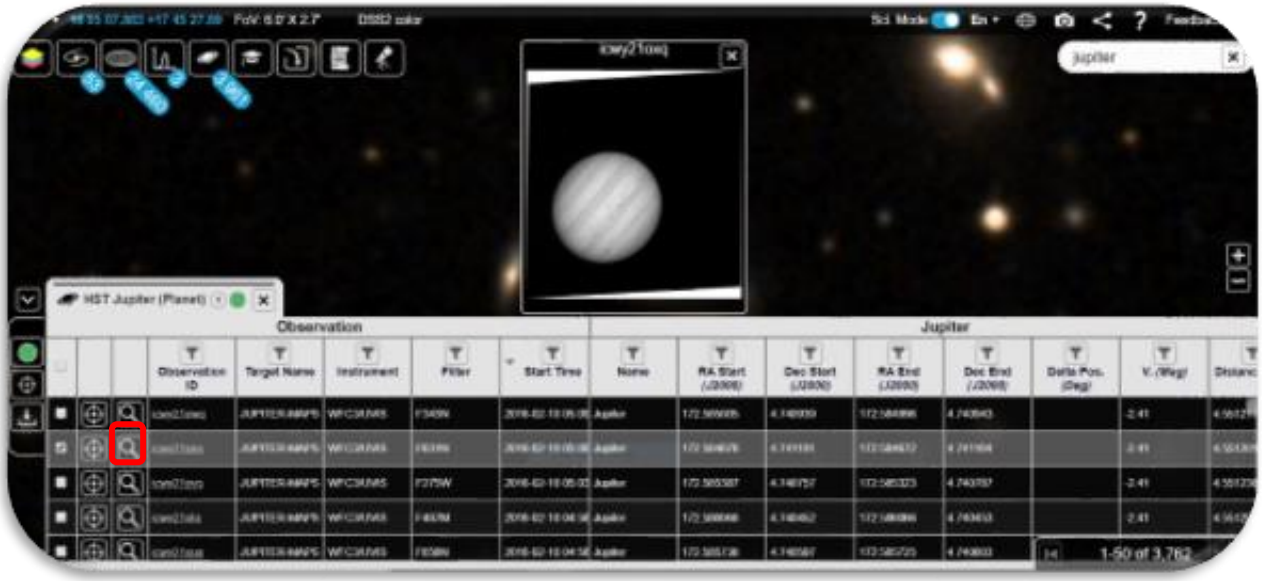

Figura 29: *Listado de las observaciones de Júpiter observadas por HST (Créditos: ESA)*

Inspeccionad imágenes de Júpiter tomadas por HST:
    - Elegid una de las filas de la tabla (Figura 29)
    - Pinchad en la lupa (indicada con un recuadro rojo en dicha Figura 29).

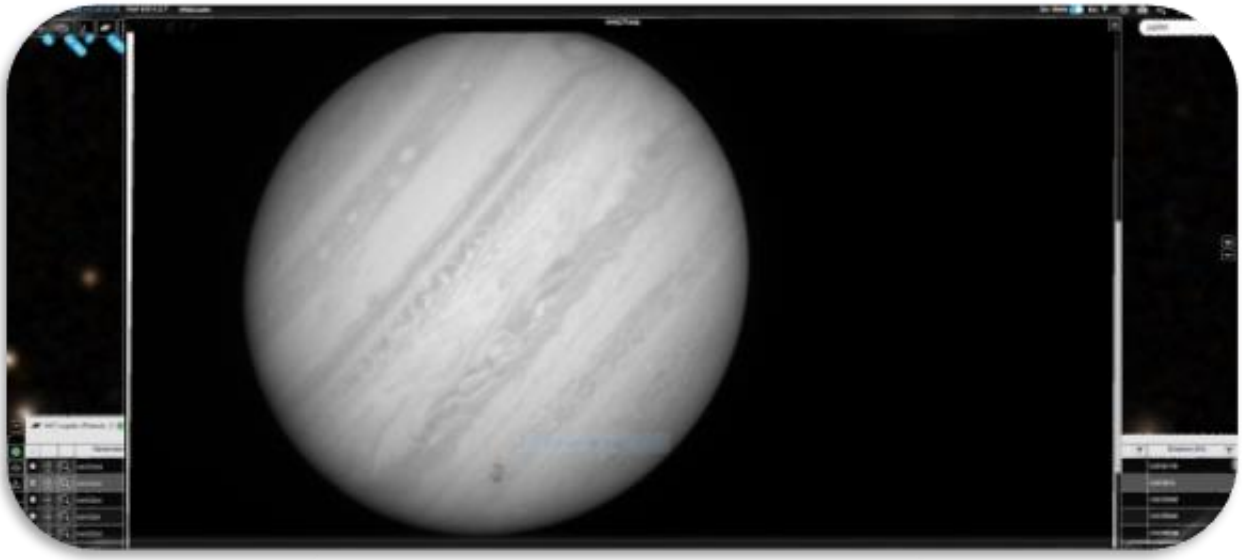

Figura 30: *Imagen de Júpiter observada por HST , aumentada respecto a la Figura 25 (Créditos: ESA)*

    - Haciendo doble clic en la imagen de Júpiter podréis ampliarla (o empleando los comandos CTRL+ / CTRL) , como se muestra en la Figura 30.

Actividad 10.2: Identificad un tránsito de Europa en los datos de Júpiter de ESASky

1. Tras ejecutar la Actividad 10.1, vais a buscar, entre las observaciones de Júpiter tomadas por HST, aquellas en las que el tránsito de la luna Europa frente a Júpiter es visible.

2. Buscad, por ejemplo, la imagen de HST tomada en la fecha 2013-12-29, es decir, el 29 de Diciembre del 2013.

3.

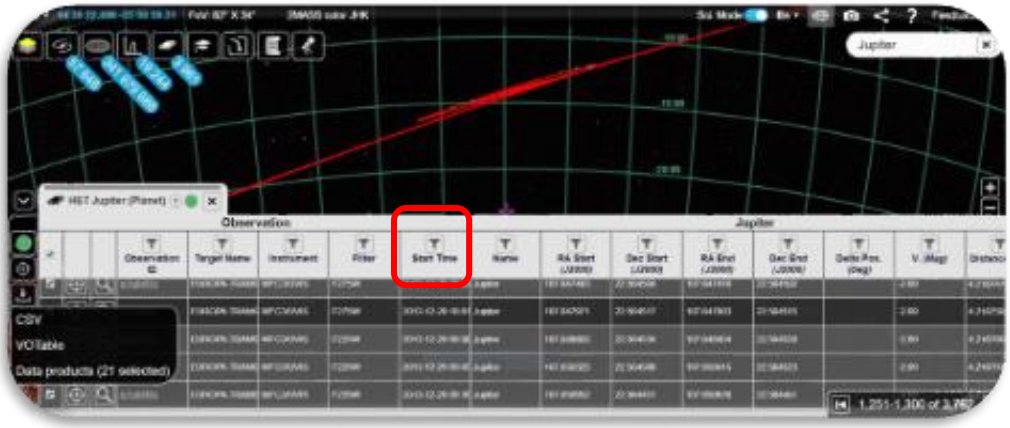

Figura 31*: Imágenes de Júpiter recogidas por el HST, ordenadas por fecha (Créditos: ESA)*

Ordena la tabla por tiempo. Para ello podéis pinchar en la columna ***"hora de inicio"***, que en inglés aparece como "*Start Time*", como muestra la Figura 31 que representa el momento en los datos de la observación seleccionada comenzaron a ser tomados.

4.

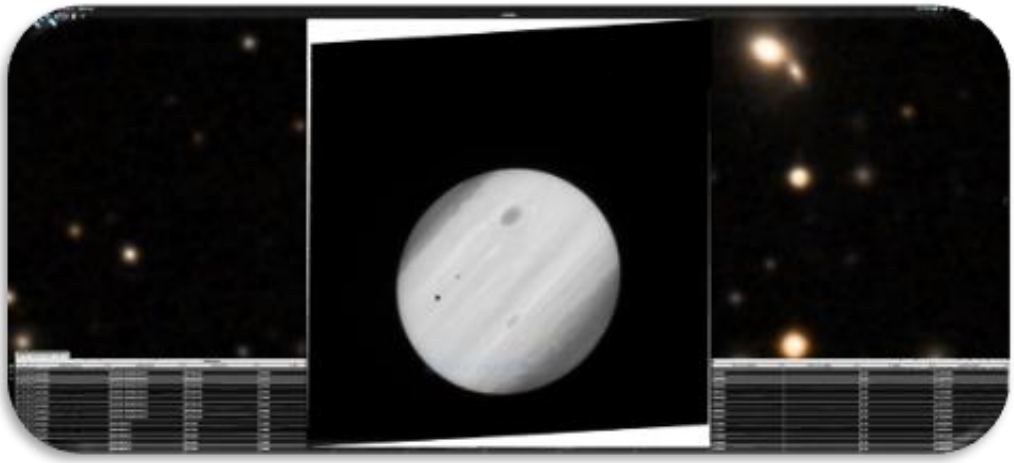

Figura 32: *Imagen de transito de lunas galileanas frente a Júpiter, tomadas por HST. (Créditos: ESA)*

Una vez identificada tu observación, por fecha, pincha en la lupa de la imagen e inspecciónala. El resultado será la Figura 32.

No podemos saber a priori de qué lunas de Júpiter se trata.

¿Cómo podemos saber que es el tránsito ha sido causada por una luna Galileana u otra?

Actividad 10.3: Analizad los datos científicos de un tránsito de Europa como científic@s

Actividad 10.3.1: Inspeccionad los datos científicos de archivo ESA con SalsaJ

1. Descargad el conjunto de imágenes (HST data-set of images) de un tránsito de la luna Europa frente a Júpiter, recogidas por Hubble Space Telescope.

2. Descargad SalsaJ software package e instálalo.

3.

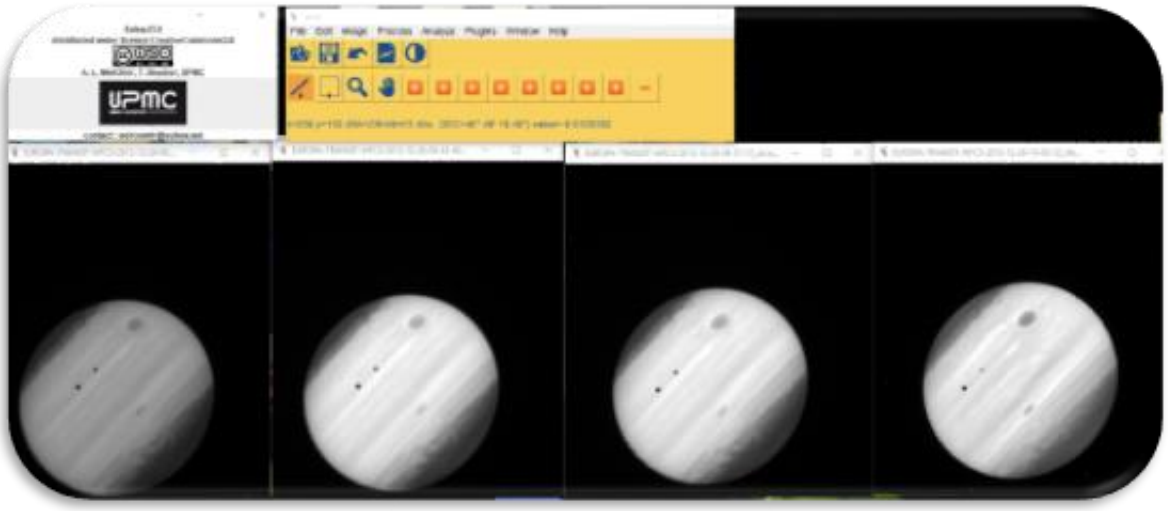

Figura 33: *Inspección en SalsaJ de datos proporcionados para este Reto. (Créditos: ESA & SalsaJ).*

Abrid los datos en Salsa J (SalsaJ tutorial) usando este menú:

File -> Open -> [select data]

Actividad 10.3.2: Inspeccionad los datos científicos de archivos ESA con SAODS9

Vamos a inspeccionar los datos del HST del tránsito de Europa frente a Júpiter durante un periodo de tiempo determinado.

1. Descargad el conjunto de imágenes de un tránsito de Europa frente a Júpiter (datos)
2. Instalad el paquete de software SAODS9
3.

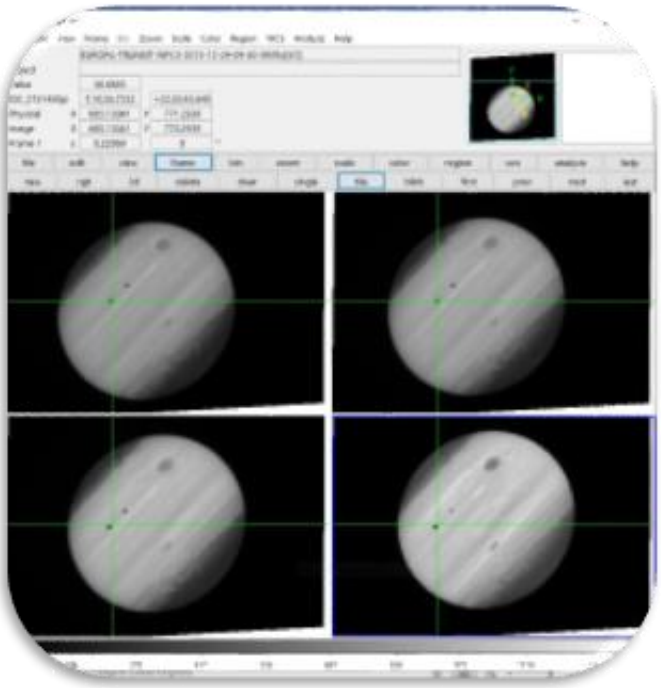

Figura 34: *Inspección en el software SAODS9 del conjunto de datos del tránsito de Europa frente a Júpiter de esta actividad (Créditos: ESA & SAODS9)*

Mirad el video 3 y analizad las imágenes científicas como indica la Figura 30

¿Qué diferencias y parecidos veis entre las cuatro imágenes de la Figura 30?

¿Qué representan los puntos/manchas negras sobre Júpiter?

Pista: La cruz verde indica una misma posición en todas las imágenes consecutivas.

Actividad 11: Predecid un tránsito consecutivo

Actividad 11.1: Predecid con Stellarium un tránsito consecutivo.

Pre-requisito: Lo primero, necesitamos conocer el período orbital de la luna Europa.

- Si habéis calculado el período orbital de Europa (en la Actividad 8.1), ejecutad el Procedimiento.
- Si no, regresad a la Actividad 8.1 y calculad el período orbital de Europa. Después ejecutad el Procedimiento.

Procedimiento:

1. **Abrid *Stellarium***

2. **Id a Júpiter:**

    - Buscad *Júpiter*, en el menú lateral de Stellarium (en el icono de la lupa).
    - Ampliad la imagen de Júpiter (con la rueda del ratón) hasta que la imagen de Júpiter y sus lunas galileanas sean visibles en *Stellarium*.

3. **Viajad en el tiempo:**
    - Buscad la fecha 2013-12-29T09:40 (en el menú inferior de *Stellarium*)

4. **¿Veis el planeta Júpiter y la sombra de sus lunas?**
    - Si la respuesta es SÍ, pasad al siguiente paso.
    - Si la respuesta es negativa, moved el tiempo hasta que veáis la sombra.

5. Predecid el siguiente tránsito (consecutivo) como se muestra en este video

Nota: Cada vez que pulsáis en el "icono de avance" en *Stellarium*, la velocidad se multiplica por 10, por lo que con sólo tocar este botón dos o tres veces el movimiento será adecuado para esta Actividad.

Actividad 11.2: Otros métodos para predecir un tránsito

1.

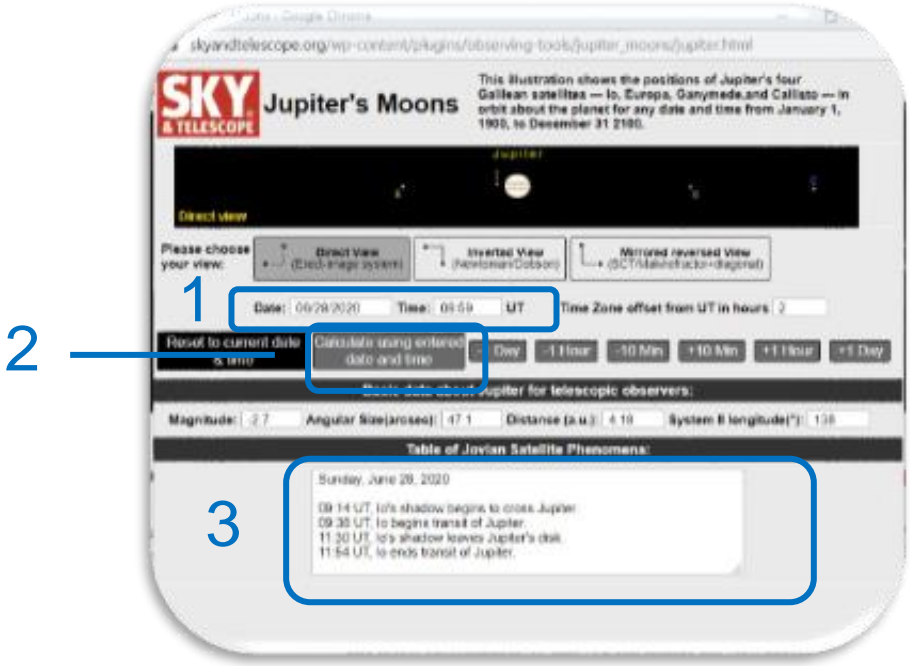

Figura 35: El Telescopio Celeste de Júpiter predice los tránsitos

Acceded a la web https://skyandtelescope.org/wp-content/plugins/observing-tools/jupiter_moons/jupiter.html

2. **¿Cómo usamos esta página?**
   - Introducid la **fecha y el tiempo del tránsito,** en la zona 1 de la Figura 35.
   - Pinchad en "**Calcular usando la fecha y hora introducidas"**, en la zona 2.
   - El resultado se mostrará en la zona 3, de dicha Figura.

Conclusiones

¿En qué fecha tuvieron lugar los siguientes tránsitos de la luna Europa frente a Júpiter, tras el observado por HST en 2013-12-29T09:40 ?

Enlaces

Fase 0

- https://www.youtube.com/watch?v=9wdbNU7Pu8U&feature=youtu.be
- http://www.esa.int/ESA_Multimedia/Videos/2015/01/ESAC_ESA_s_Window_on_the_Universe
- http://cesar.esa.int/index.php?Section=Multimedia&Id=63
- https://ingemecanica.com/tutoriales/unidadesdemedida.html.

Fase 1

- https://www.youtube.com/watch?v=Y8-T8RouhPA
- Gravedad (ESAKids, https://spaceplace.nasa.gov/what-is-gravity/en/)
- https://www.pinterest.es/pin/293226625732878538/
- http://astro.unl.edu/classaction/animations/renaissance/kepler.html)
- http://cesar.esa.int/upload/201905/jupiter_moons_booklet_pdf.pdf (Jupiter)
- http://cesar.esa.int/upload/201905/jupiter_moons_booklet_pdf.pdf
- http://astro.unl.edu/classaction/animations/renaissance/kepler.html
- http://stellarium.pdf
- http://www.esa.int/ESA_Multimedia/Videos/2013/07/Science_ESA_Episode_7_Exploring_our_backyard_the_Solar_System/(lang)/es
- https://www.esa.int/ESA_Multimedia/Videos/2013/07/Science_ESA_Episode_10_Diverse_worlds_The_Moon_and_Titan/(lang)/es
- El sistema solar, https://www.esa.int/ESA_Multimedia/Videos/2013/07/Science_ESA_Episode_10_Diverse_worlds_The_Moon_and_Titan/(lang)/es
- https://www.youtube.com/watch?v=gDWftjNUKqk
- https://youtu.be/tjOn-N__cu0
- https://sci.esa.int/web/juice/-/50068-science-objectives
- https://sci.esa.int/web/juice/-/59908-juice-s-secondary-target-the-jupiter-system (JUICE)
- https://sci.esa.int/web/juice/-/59334-exploring-jupiter(en inglés)
- http://scifleet.esa.int/#/
- http://cesar.esa.int/form.php?Id=4&k=&ChangeLang=es

Fase 2

Fase 3

- https://drive.google.com/file/d/17yJ25ne0kONn4tje12o3OT-sz3iP7dAa/view?usp=sharing
- ESASky
- SalsaJ installed
- SalsaJ tutorial
- SAODS9 installed

Fase 4

- http://cesar.esa.int/form.php?Id=4&k=&ChangeLang=es

Créditos:

Material basado en el elaborado por Asociación Planeta Ciencias bajo la iniciativa y coordinación de la Agencia Espacial Europea y el programa CESAR

Versión inicial de Planeta Ciencias: http://cesar.esa.int/index.php?Section=SSE_The_Mass_of_Jupiter

El equipo del CESAR ha contado para el desarrollo de este Reto con el apoyo del Programa Young Graduate Trainee (YGT) Programme.